Mål disse figurene med binders, linjal eller andre gjenstander i klasserommet.

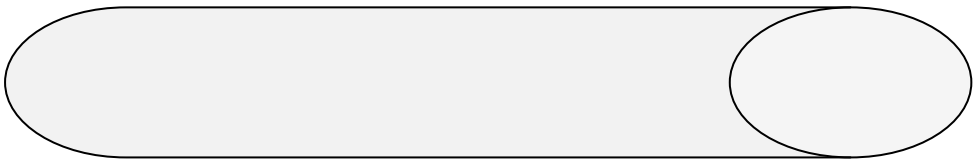

Svaret:_____

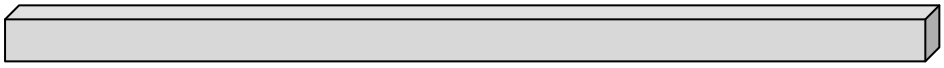

Svaret:_____

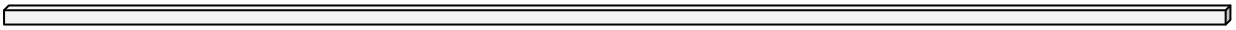

Svaret:_____

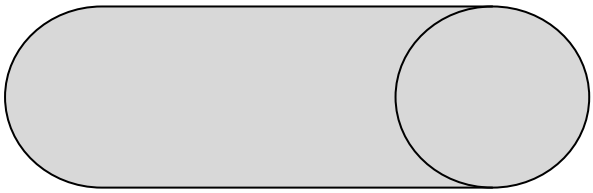

Svaret:_____

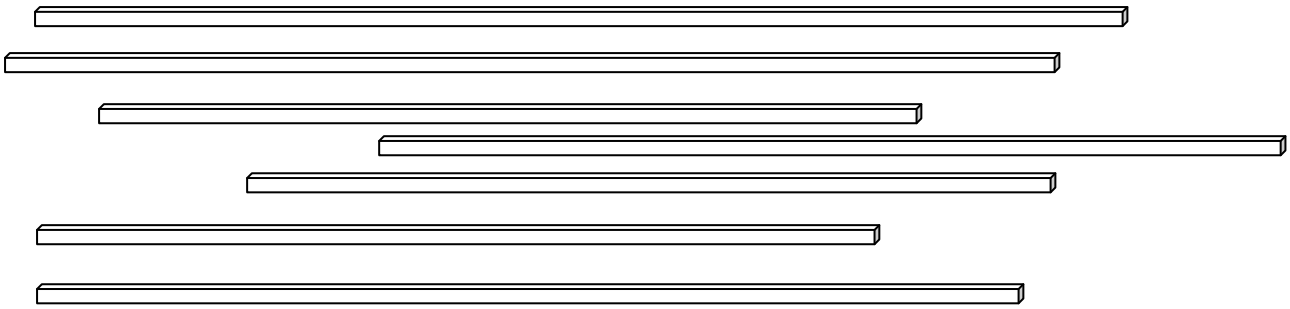

Hvilken av disse plankene er lengst?

Mål plankene og fargelegg den lengste planken.

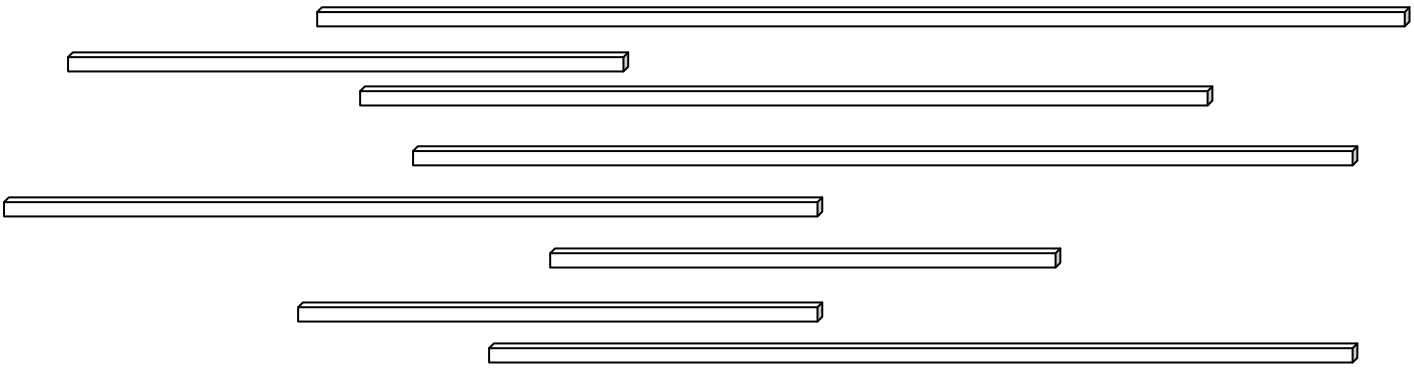

Hvilken av disse plankene er kortest?

Mål plankene og fargelegg den korteste.

Hvilken av disse stolpene er høyest?

Mål stolpene og fargelegg den høyeste.

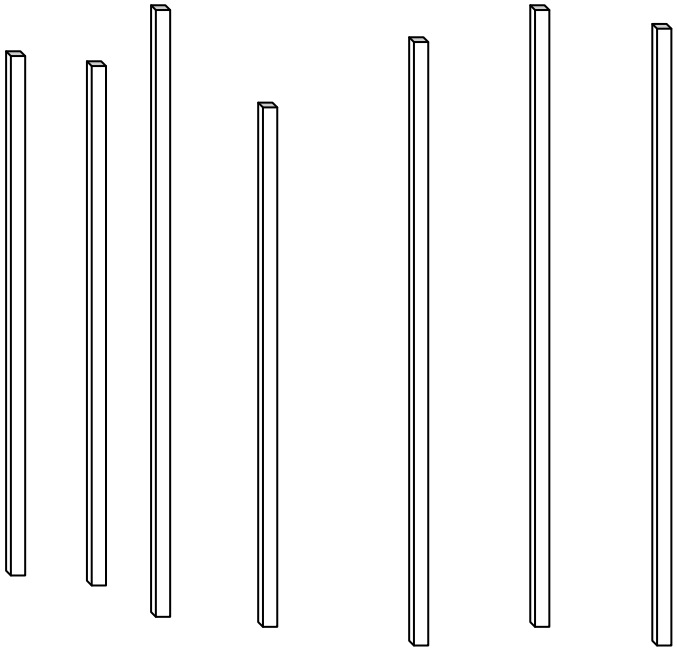

Mål bjelkene og fargelegg de lengste bjelkene.

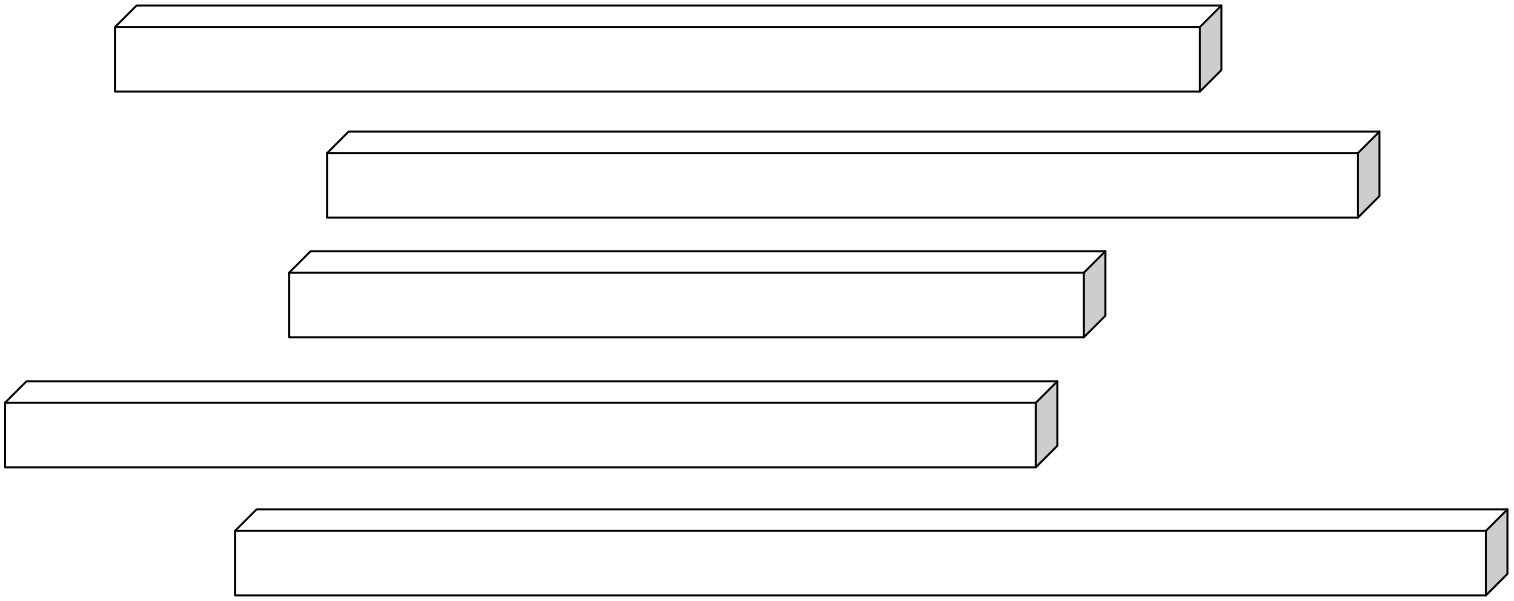

Mål disse kjøretøyene og fargelegg den korteste.

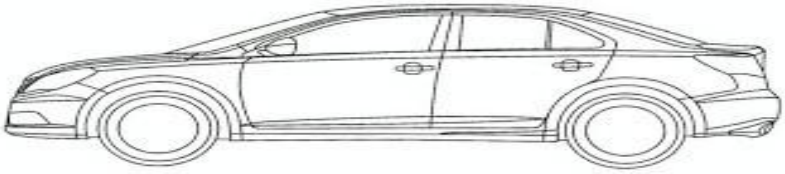

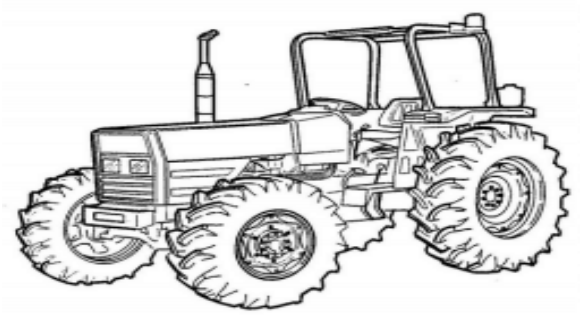

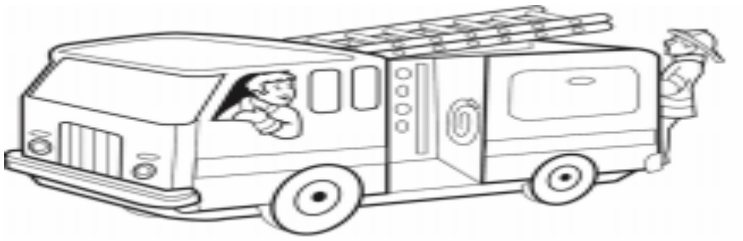

Mål bjelkene og fargelegg den korteste bjelken blå.

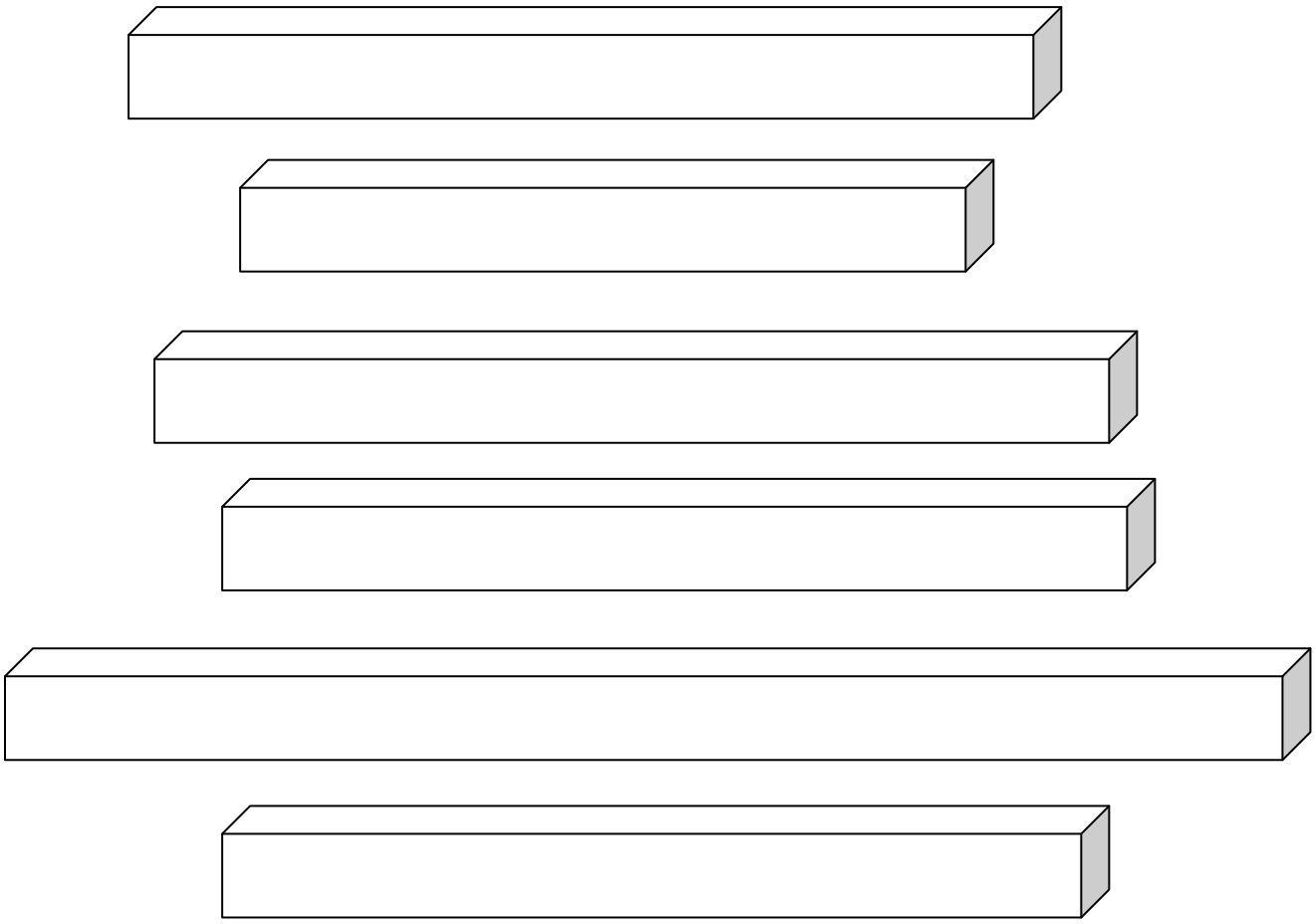